1.-

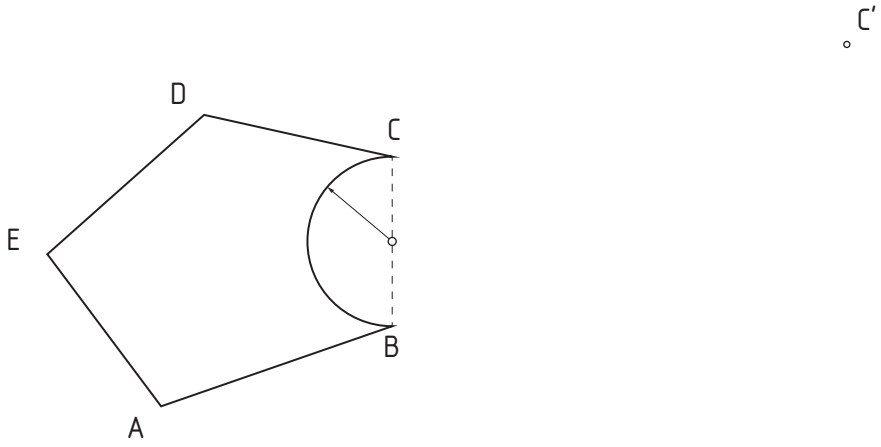

Hallar la figura transformada al aplicarle una traslación, de tal modo que el **punto *C*** tiene su homólogo en ***C'***.

2.-

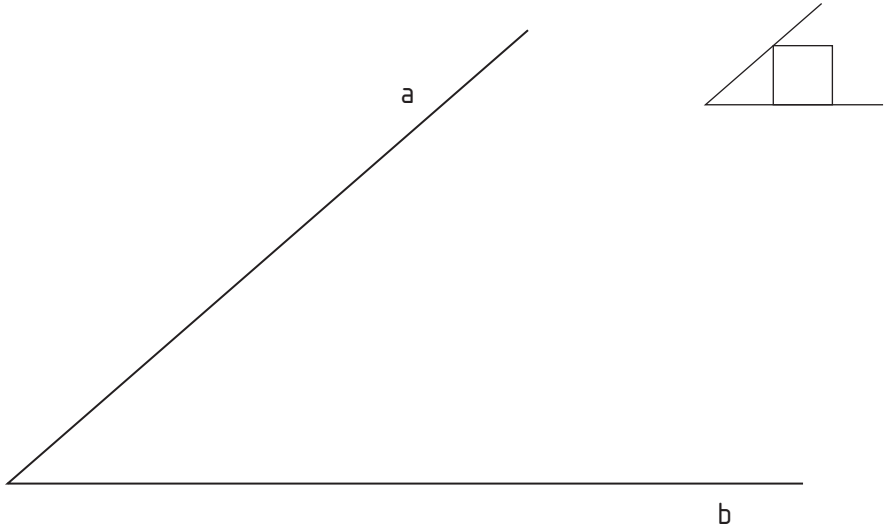

Dibuja un cuadrado de 35 mm de lado que tenga dos vértices sobre el lado ***b*** del ángulo y uno sobre el lado ***a***.

3.-

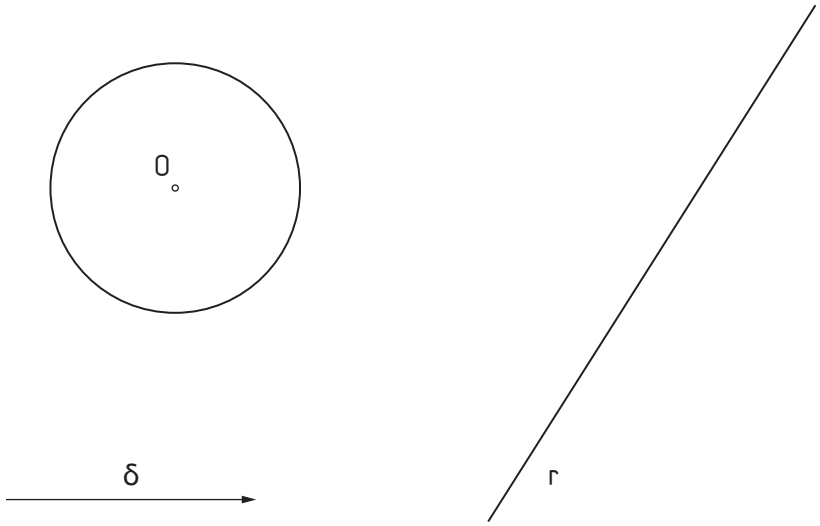

Trasladar la **circunferencia *O*** siguiendo la **dirección *δ*** hasta que sea tangente a la **recta *r***.

4.-

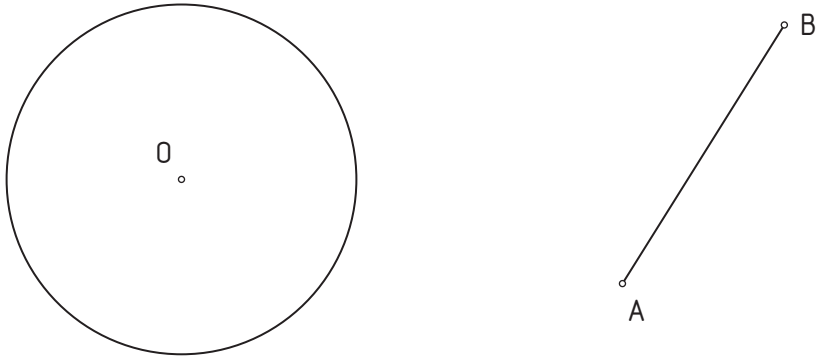

Trasladar el **segmento *AB*** de manera que, <u>en su punto medio</u>, sea tangente a la **circunferencia *O***.

tgpooley

01b TRASLACIÓN

Nombre y Apellidos: Grupo: